1ねん　さんすう　きときと　ぷりんと⑦	かずをかぞえよう(6～10)

くみ　　ばん	なまえ	

1　かずを　かぞえて、　　に　かずを　かきましょう。

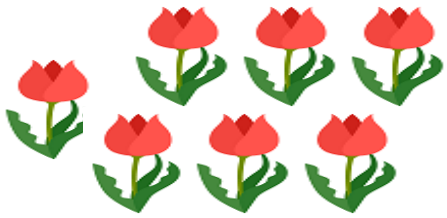

7

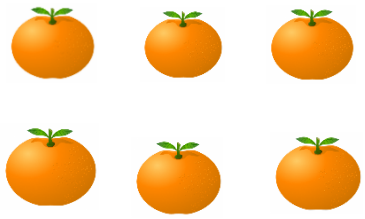

6

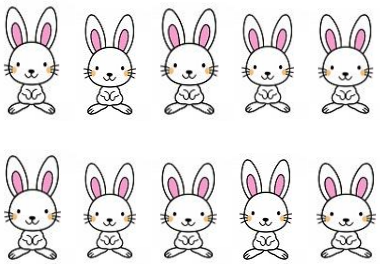

10

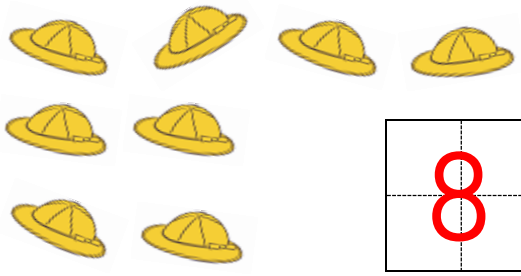

8

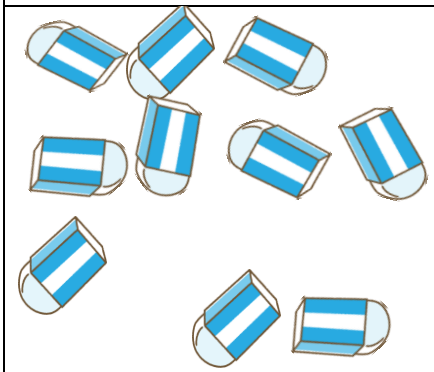

10

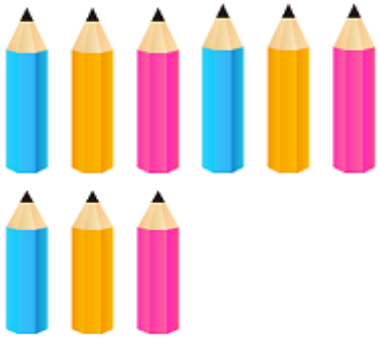

9

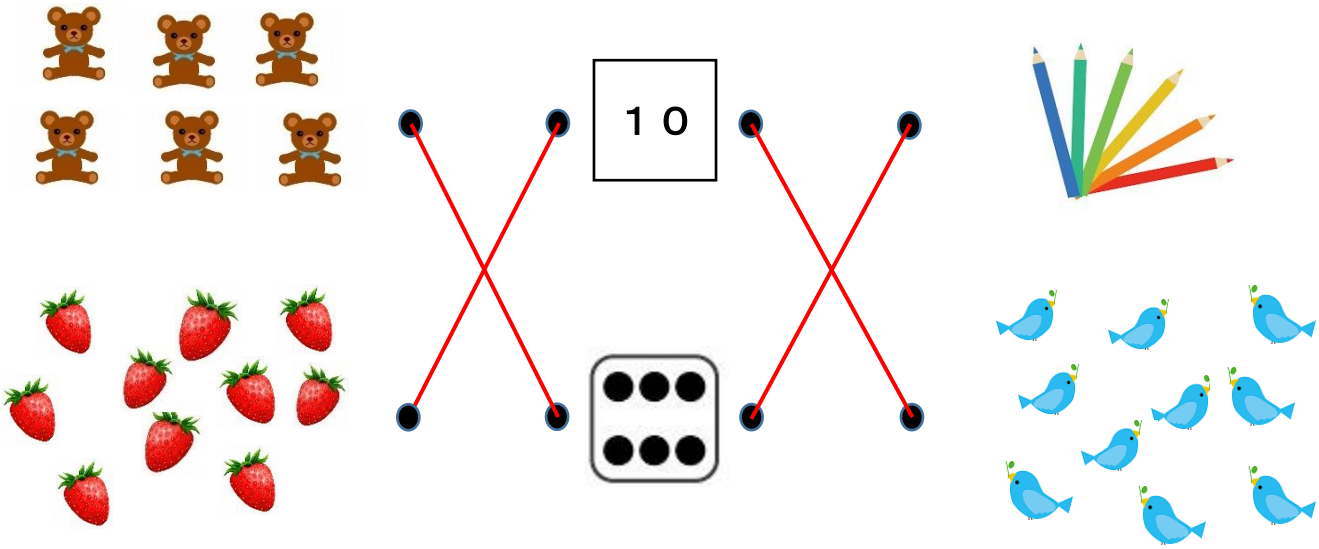

2　かずを　かぞえて、せんで　むすびましょう。

1ねん　さんすう　きときと　ぷりんと⑧	いくつと　いくつ(6 と 7)

くみ　　ばん	なまえ	

1　かぞえましょう。いくつと　いくつ？

①

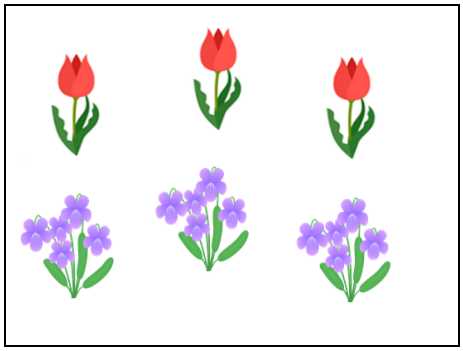

3
3
ぜんぶで
6

②

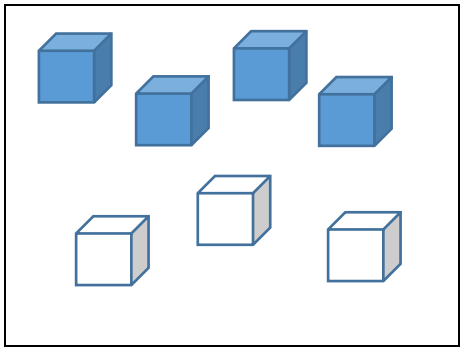

4
3
ぜんぶで
7

③

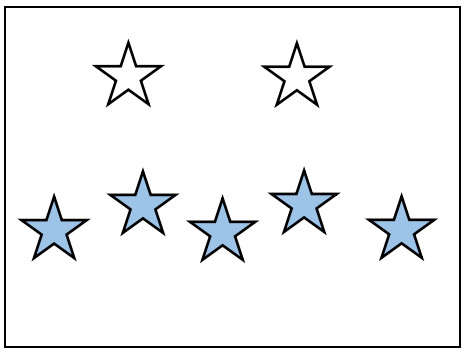

2
5
ぜんぶで
7

④

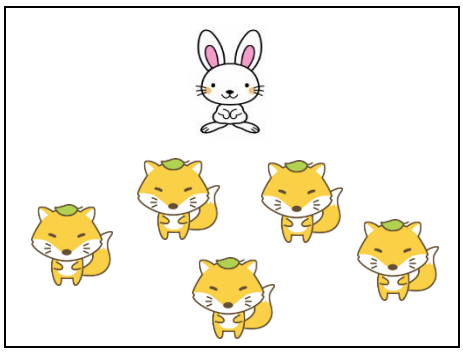

1
5
ぜんぶで
6

2　いくつと　いくつで　6　になるかな。

①　6
4　2

②　6
1　5

③　6
3　3

3　いくつと　いくつで　7　になるかな。

①　7
2　5

②　7
4　3

③　7
1　6